Votre mission :

Un homme s'est perdu à la montagne, du coup il faut le sauver. Il a mis une fusée de detresse donc nous savons où il est ! Avec le drone nous allons lui donner de l'eau.

Les obstacles :

le drone doit partir de la caserne il doit passer au dessus de la première montagne, de la deuxième, 3ième montagne et arriver jusqu'à l'homme.

Enzo Aymane Mathieu

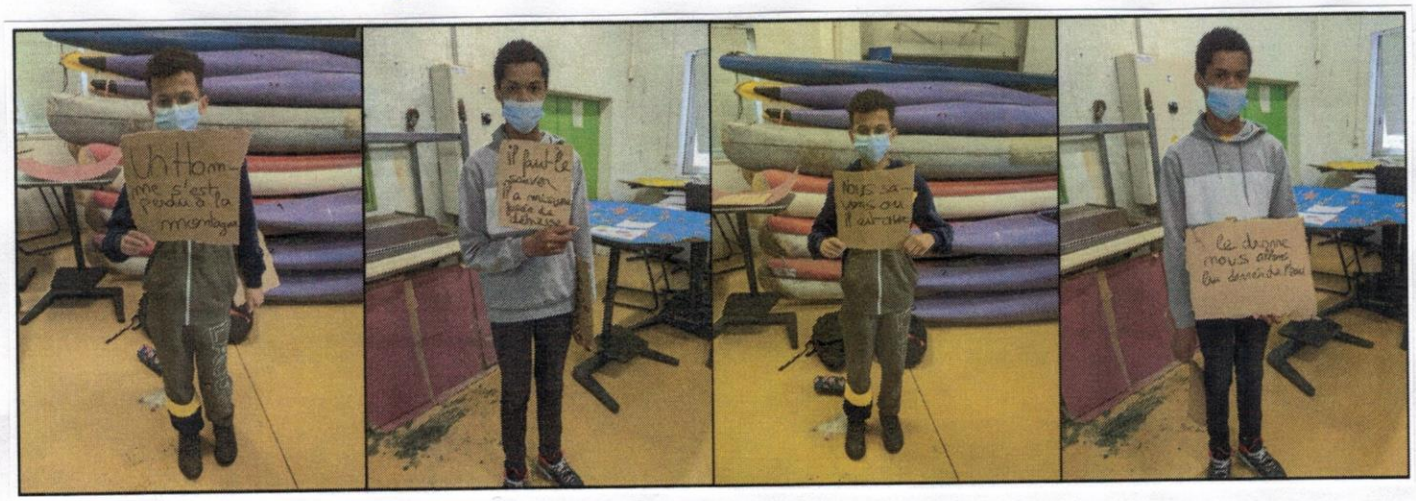

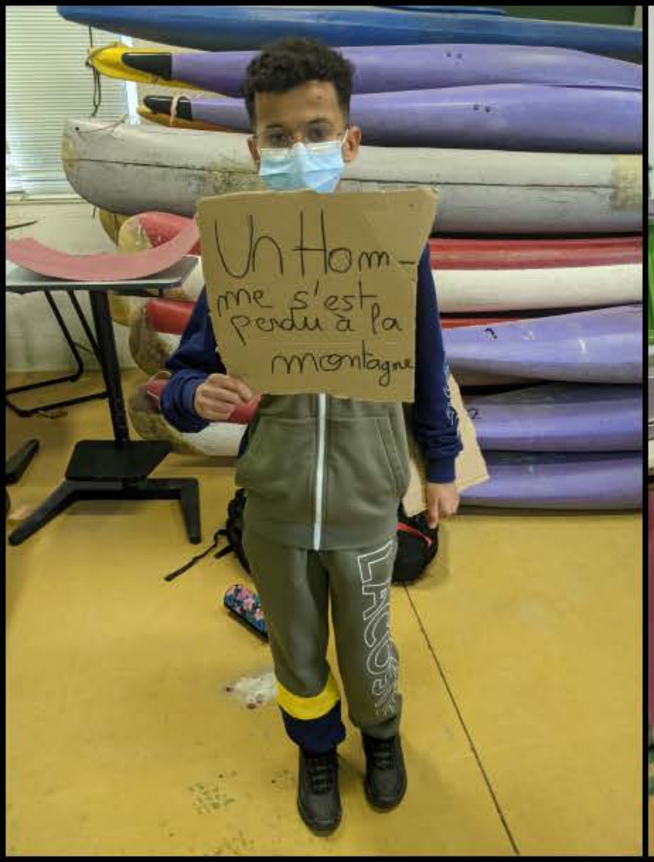
Un Homme s'est perdu à la montagne

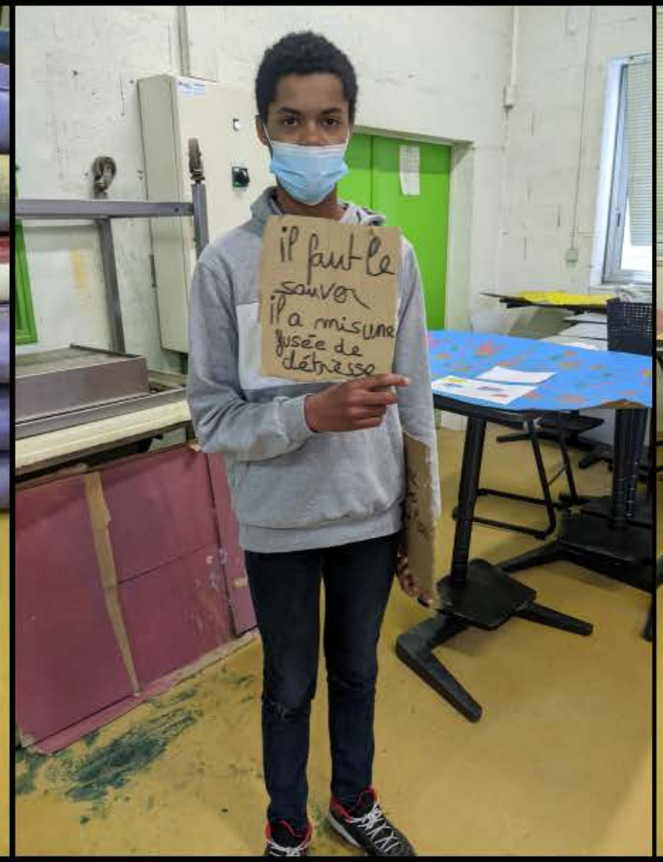
il faut le sauver il a mis une fusée de détresse

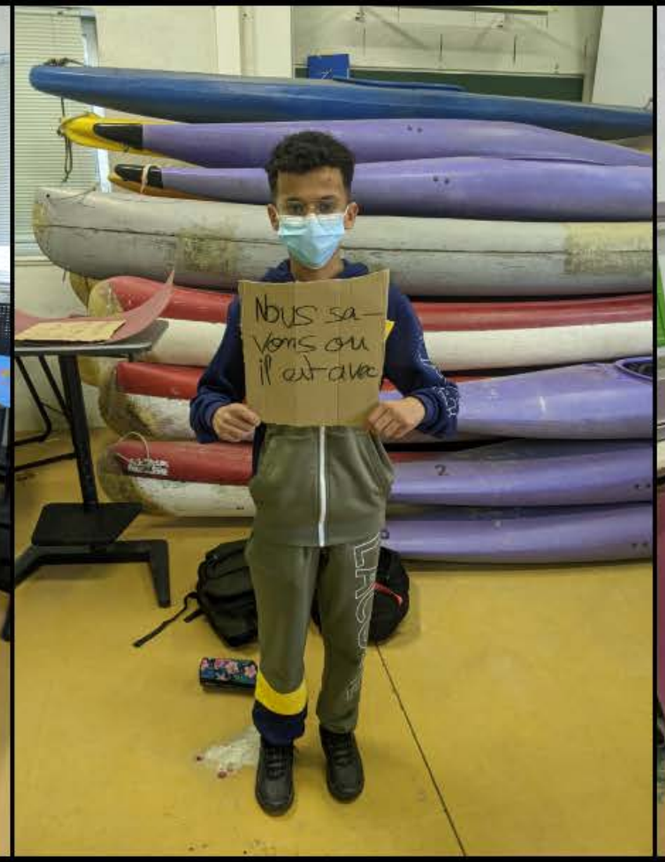
Nous savons ou il est avec

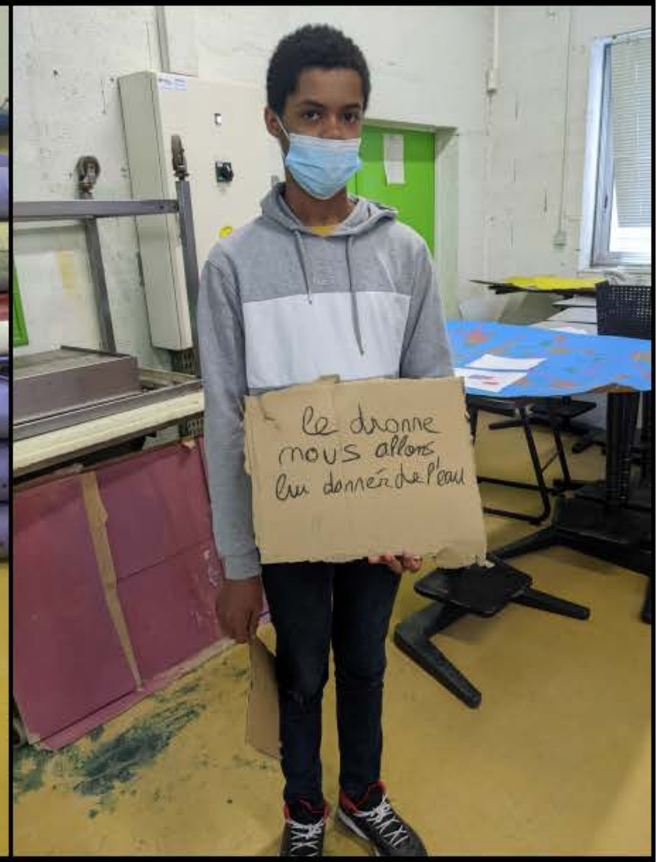
le drone nous allons lui donner de l'eau

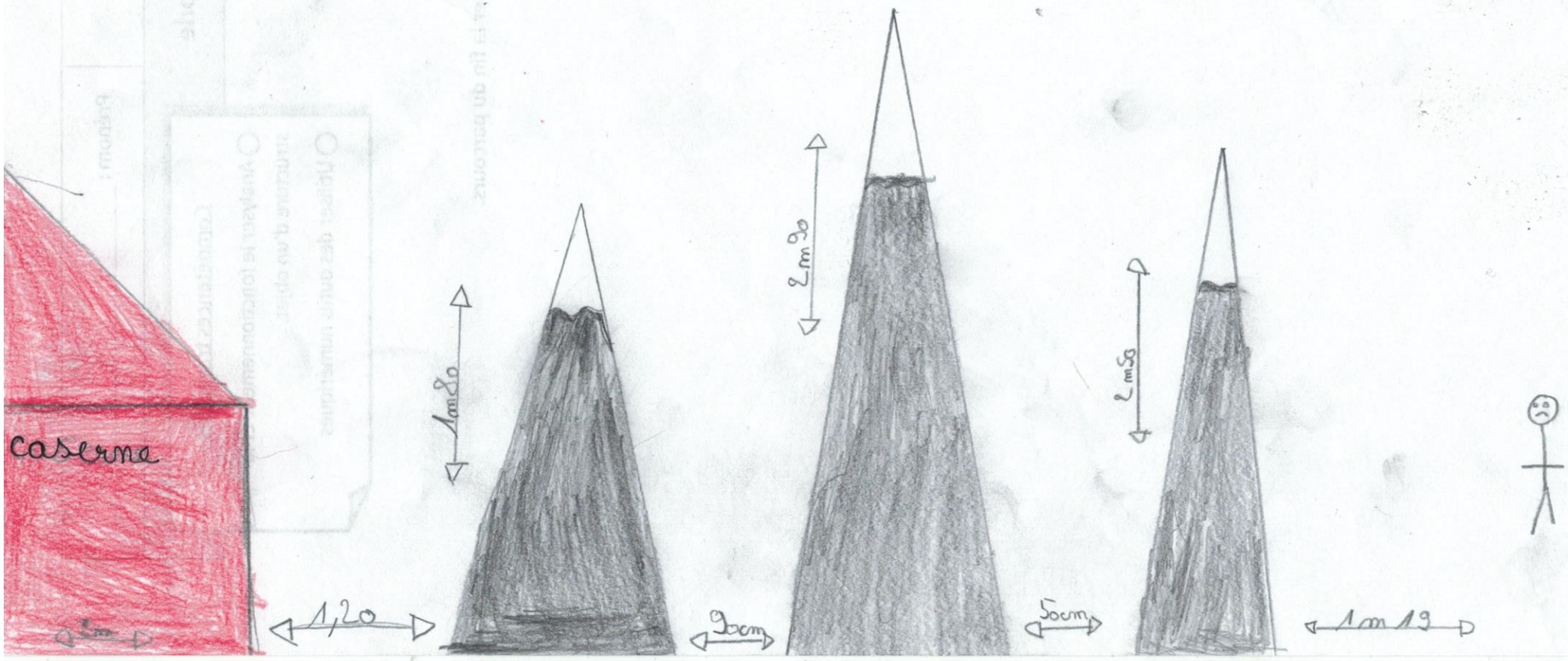
caserne
1m80
2m30
2m50
1,20
90cm
50cm
1m19